ČTENÍ A PSANÍ

Spoj slovo s obrázkem. Slova opiš.

KARTA č.5

SLOVO - OBRÁZEK

komín		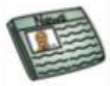
noviny		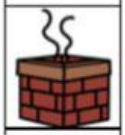
slon		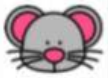
myš		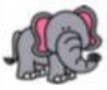
šperky		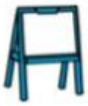
tiše		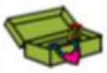
tabule		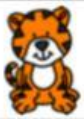
tygr		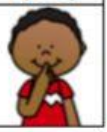

_____

_____

_____

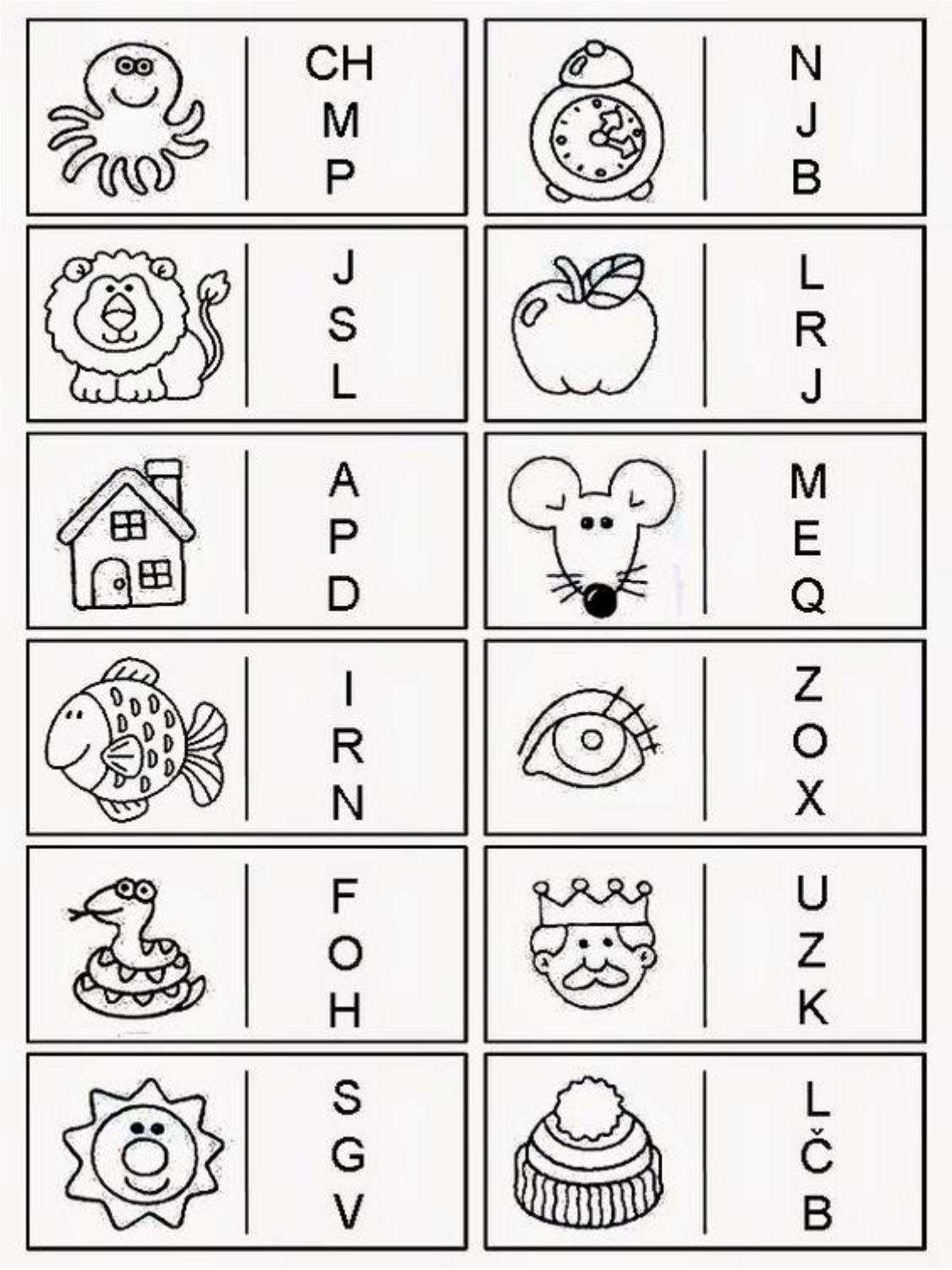

Řekni, co je na obrázku. Zakroužkuj, kterým písmenem slovo začíná.

MATEMATIKA

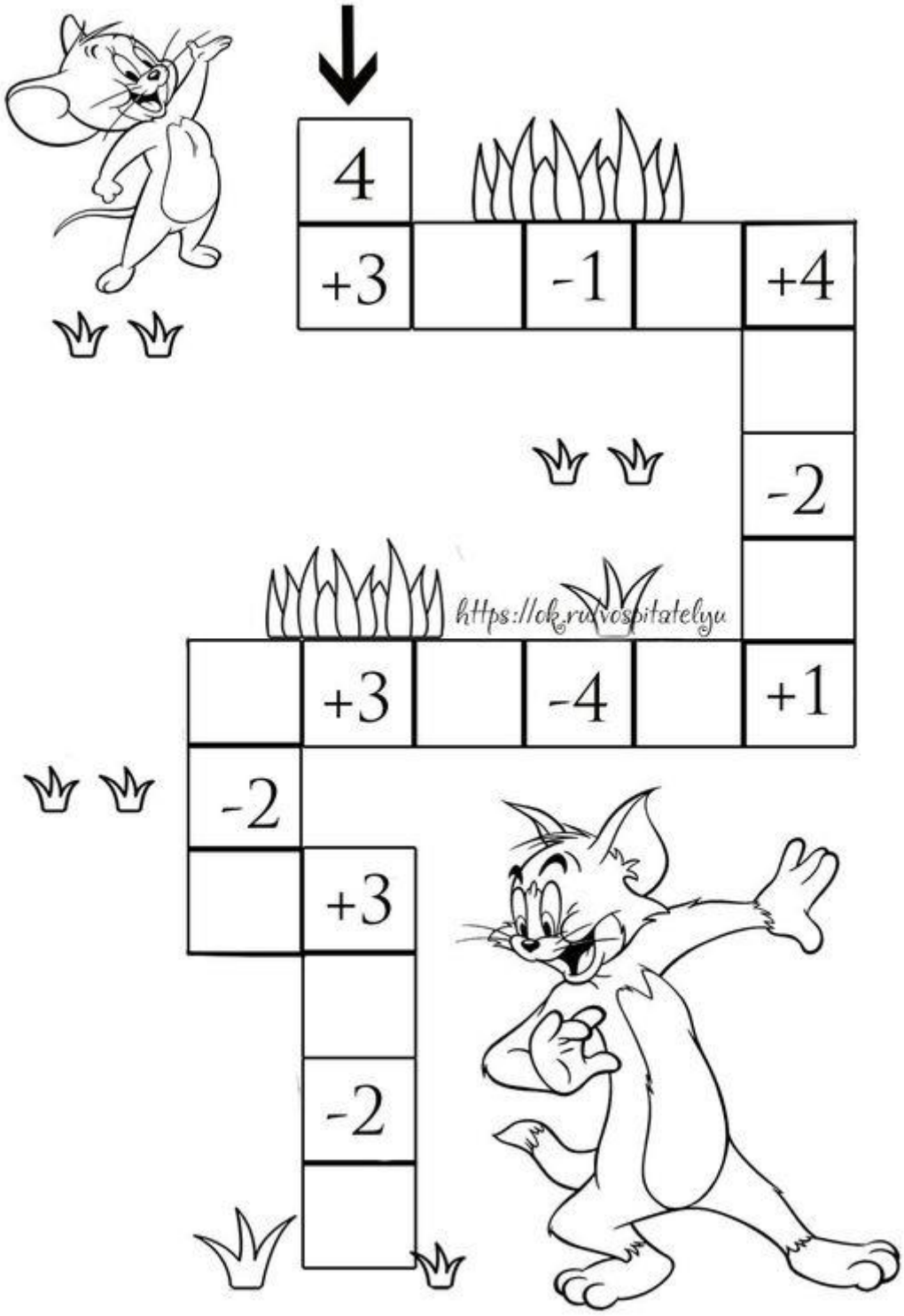

Napiš číslo před a číslo za.

	7			9	
	14			18	

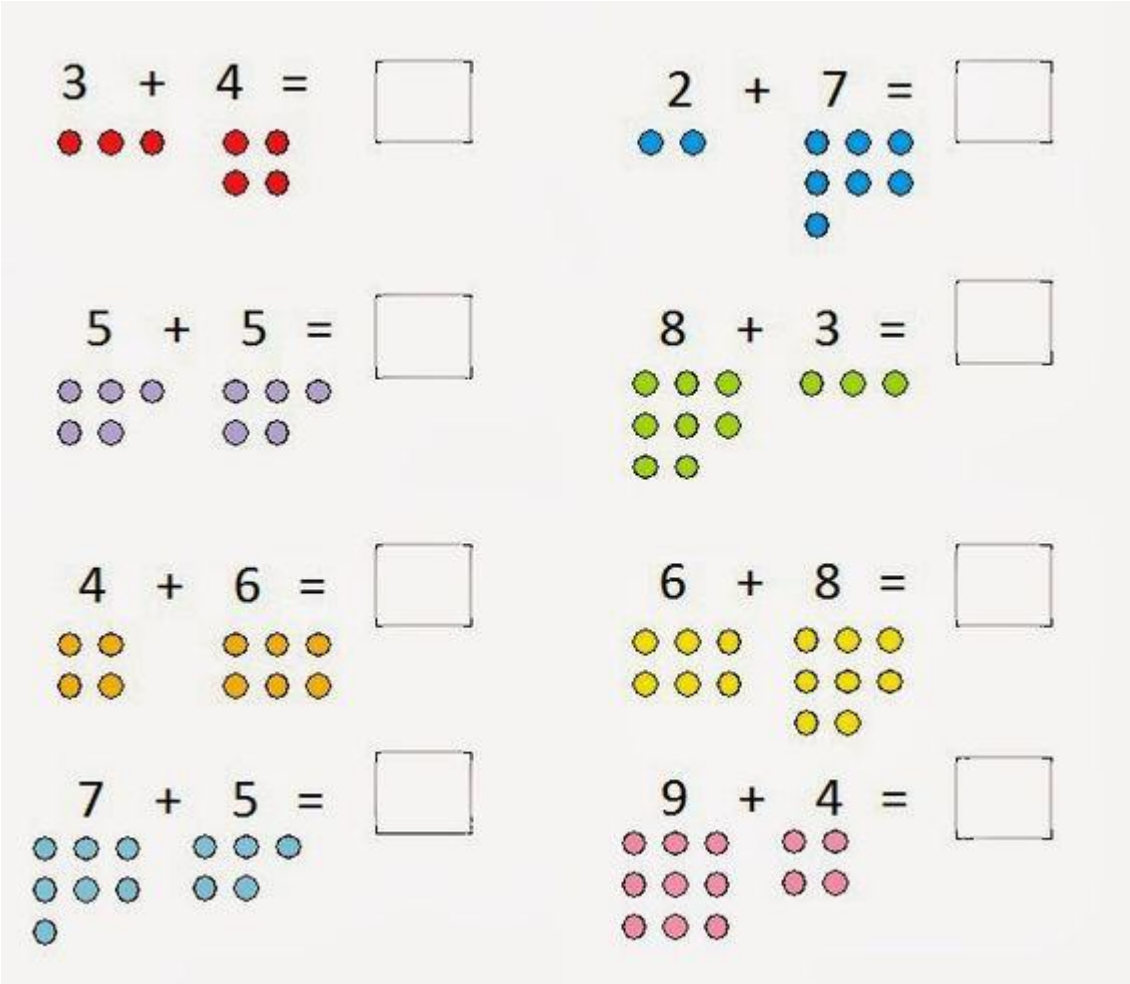

Vypočítej s pomocí názoru.

PRVOUKA

Jarní procházka

Zkus najít venku na procházce vše, co vidíš na obrázku.
Své objevy si poznač a vybarvi.

Slunce 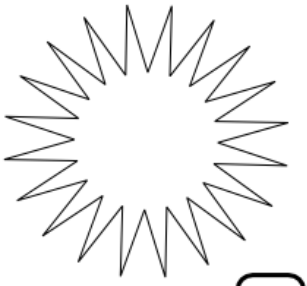	Narcis 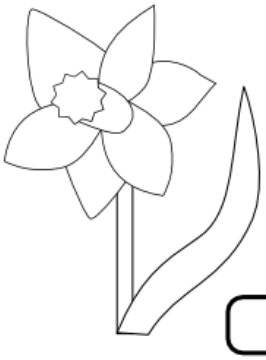	Žížala 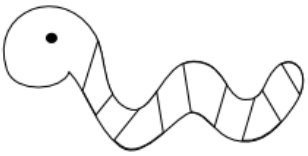
Včela 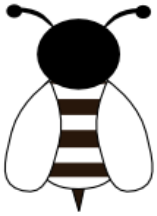	Pampeliška 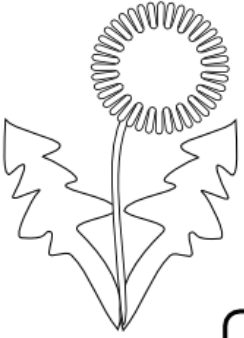	Kos 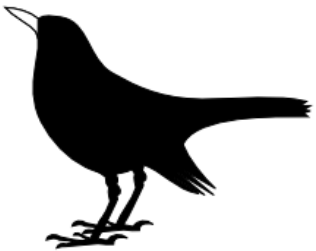
Mravenci 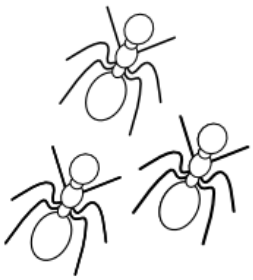	Kaluž 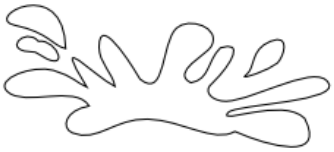	Kde asi budeme hledat žížalu? Co tam žížala dělá? Můžeme si žížalu vzít do ruky?

KUNČICKÁ.CZ